INVESTICE DO ROZVOJE VZDĚLÁVÁNÍ

Základní škola a Mateřská škola Vraclav, okres Ústí nad Orlicí

Vraclav 52, 565 42
tel.: 465 482 115
e-mail: skola@vraclav.cz
www.zsvraclav.cz

Číslo projektu	**CZ.1.07/1.4.00/21.2473**
Název šablony	**III/2 Inovace a zkvalitnění výuky prostřednictvím ICT**
Vyučovací předmět	**Matematika - geometrie**
Vzdělávací oblast	**Matematika a její aplikace**
Název DUMu	**Rovinné útvary**
Stručná anotace	**Pojmenování rovinných útvarů a praktická práce s nimi.**
ročník	**2. ročník**
Autor	**Mgr. Pavla Divišková**
Datum ověření	**22. 11. 2012**

VY_32_INOVACE
ICT/2/3/5

Autorem materiálů a všech jeho částí, není-li uvedeno jinak, je Mgr. Pavla Divišková.
Financováno z ESF a státního rozpočtu ČR.

Na obrázku jsou rovinné útvary.

1. **Pod obrázek napiš jejich název.**

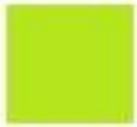 _____	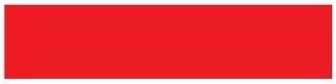 _____	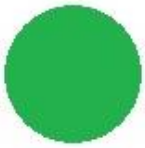 _____
_____	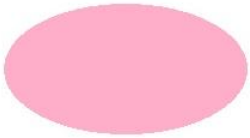 _____	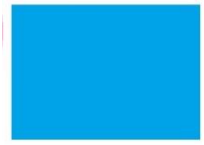 _____
_____	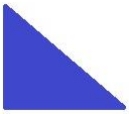 _____	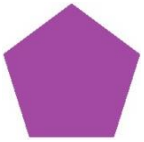 _____

Autorem materiálů a všech jeho částí, není-li uvedeno jinak, je Mgr. Pavla Divišková.
Financováno z ESF a státního rozpočtu ČR.

2.

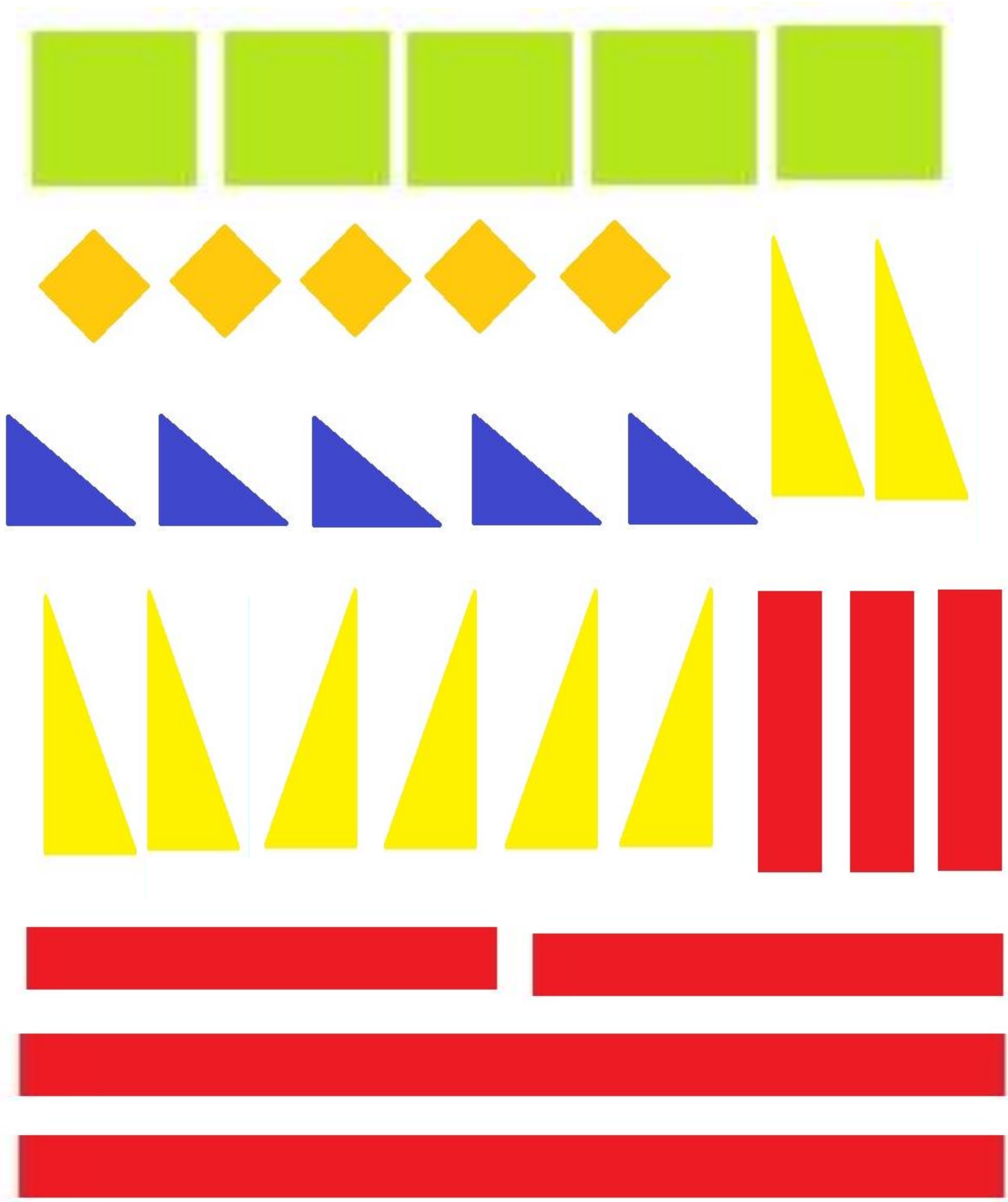

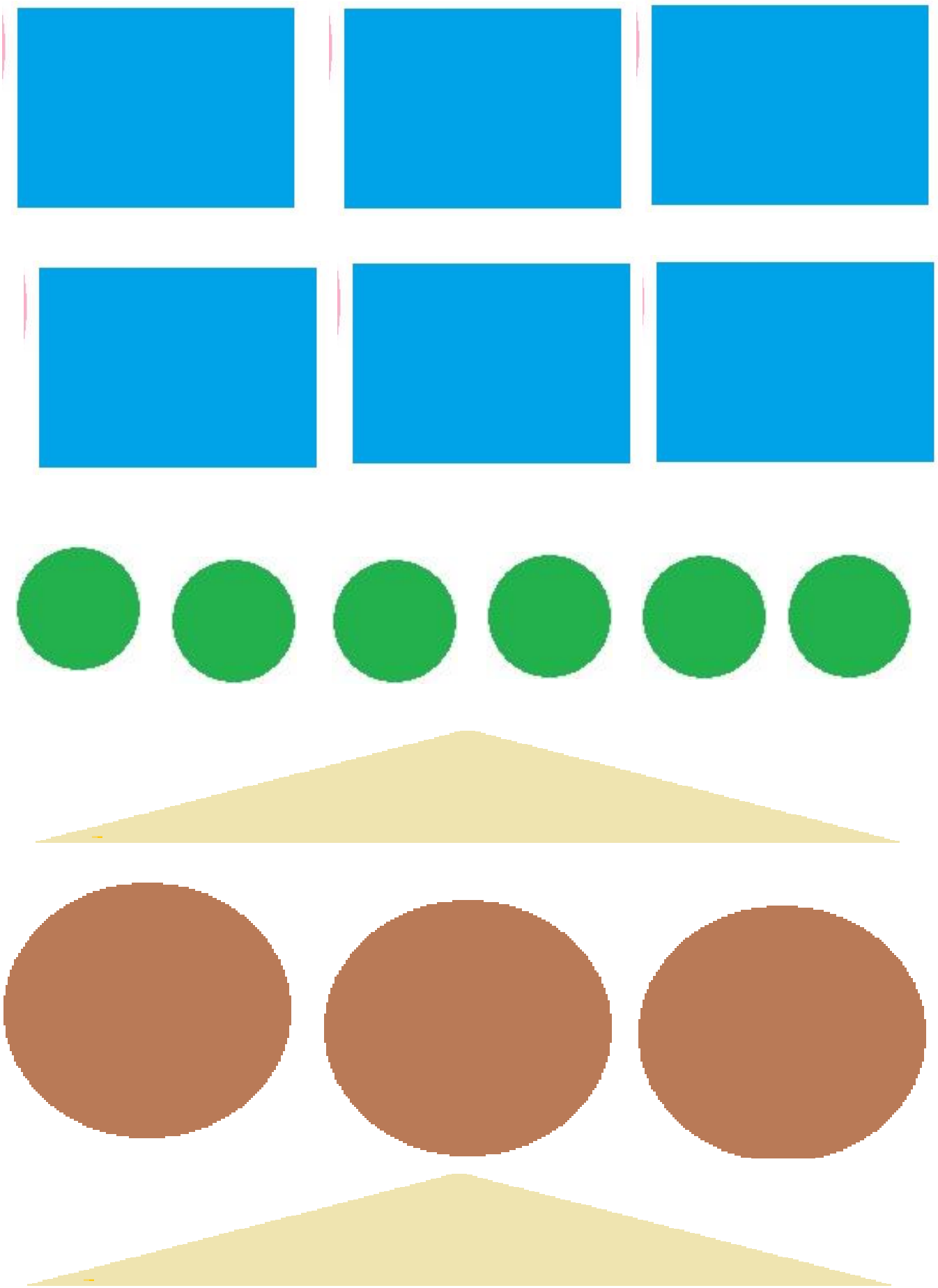

Jednotlivé rovinné útvary vystřihni a do svého geometrického sešitu z nich slož zajímavý obrázek.

Autorem materiálů a všech jeho částí, není-li uvedeno jinak, je Mgr. Pavla Divišková.
Financováno z ESF a státního rozpočtu ČR.

Autorem materiálů a všech jeho částí, není-li uvedeno jinak, je Mgr. Pavla Divišková.
Financováno z ESF a státního rozpočtu ČR.

Řešení:

1. **Pod obrázek napiš jejich název.**

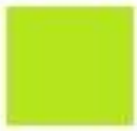 ____ČTVEREC_____	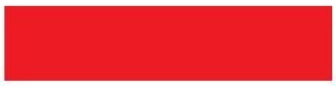 ___OBDELNÍK_____	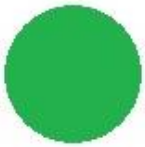 ____KRUH_____
_____TROJÚHELNÍK___	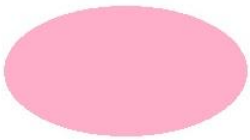 ____OVÁL_____	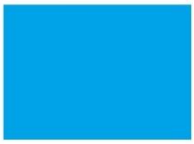 ___OBDELNÍK_____
_____KRUŽNICE_____	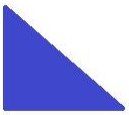 ___TROJÚHELNÍK_____	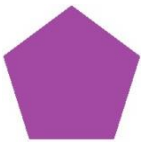 ___PĚTIÚHELNÍK_____

Autorem materiálů a všech jeho částí, není-li uvedeno jinak, je Mgr. Pavla Divišková.
Financováno z ESF a státního rozpočtu ČR.